1 Addition von Brüchen

Addieren Sie die nachfolgenden Brüche und lesen Sie die nebenstehenden Regel.

$$\frac{4}{7}+\frac{2}{7}=$$

Gleichnamige Brüche werden addiert, indem man die Zähler addiert und den gemeinsamen Nenner beibehält.

$$\frac{2}{5}+\frac{1}{3}=$$

Ungleichnamige Brüche müssen zuerst gleichnamig gemacht werden.

$$2\frac{5}{6}+5\frac{4}{9}=$$

Gemischte Zahlen müssen beim Addieren nicht unbedingt in Brüche verwandelt werden.

Bei der Addition von Brüchen gilt:

- Die Summe zweier echter Bruchzahlen ist eine Bruchzahl
- Das Assoziativgesetz
  $\left(\frac{2}{3}+\frac{1}{4}\right)+\frac{5}{6}=\frac{2}{3}+\left(\frac{1}{4}+\frac{5}{6}\right)$
- Das neutrale Element ist 0
  $\frac{2}{7}+0=\frac{2}{7}$
- Das Kommutativgesetz
  $\frac{2}{7}+\frac{4}{7}=\frac{4}{7}+\frac{2}{7}$

2 Subtraktion von Brüchen

Subtrahieren Sie nachfolgende Brüche.

$$\frac{3y}{xz} - \frac{5}{2z} =$$

Gleichnamige Brüche werden subtrahiert indem man den Zähler des Subtrahenden vom Zähler des Minuenden subtrahiert und den gemeinsamen Nenner beibehält.

$$\frac{7}{12} - \frac{3}{12} = \frac{4}{12}$$

$$\frac{a}{c} - \frac{b}{c} = \frac{a-b}{c}$$

Ungleichnamige Brüche müssen zuerst gleichnamig gemacht werden

3 Addition von Brüchen

Addieren Sie die nachfolgenden Brüche.

$$\frac{2h}{9gk} + \frac{5k}{6gh} =$$

4 Berechnen Sie die Wert der folgenden Brüche:

$$\frac{15}{-5} =$$

$$\frac{-27}{9} =$$

5 **Addition von Brüchen**

Addieren Sie die nachfolgenden Brüche. Der gemeinsame Nenner soll mit der T-Methode für die Suche des kleinsten gemeinsamen Vielfachen (kgV) gesucht werden.

$$\frac{14}{124} + \frac{2}{620} =$$

6 Berechnen Sie den Wert des folgende Bruchs:

$$\frac{-25}{-5} =$$

7 **Addition von Brüchen**

Addieren Sie die nachfolgenden Brüche.

F279c

$$\frac{3}{8}+\frac{15}{8}+\frac{6}{8}=$$

8 Berechnen Sie den Wert des folgende Bruchs:

$$-\frac{-24}{6}=$$

9 Addition von Brüchen

Addieren Sie die nachfolgenden drei Brüche und wandeln Sie das Resultat, wenn
notwendig in eine gemischte Zahl um.

$$\frac{3}{4}+\frac{5}{2}+\frac{6}{3}=$$

10 Kürzen von Brüchen

Kürzen Sie den nachfolgenden Bruch so weit wie möglich wandeln Sie das Resultat in einen Dezimalbruch um und runden Sie den Wert auf Hundertstel genau.

$$\frac{688}{1080}=$$

11 Addition von Brüchen

F282c Addieren Sie die Brüche, damit Sie diese zuerst gleichnamig machen. Bilden Sie dazu das kgV der Nenner und erweitern Sie die Zähler entsprechend.

$$\frac{1}{6}+\frac{5}{12}+\frac{2}{8}=$$

12 Kürzen von Brüchen

F241a Schreiben Sie die Potenzen aus, kürzen Sie die Brüche und schreiben das Resultat wieder als Potenz. Welche Regel können Sie davon ableiten?

$$\frac{9^6}{9^2}=$$

Regel:

Exponenden mit der gleichen
Basis werden dividiert,
indem man seine Potenzen
Subtrahiert!

(Basis, Exponent=Potenz)

13 Primfaktorzerlegung bzw. Primzahlen erkennen

Die nachfolgenden Fragen zur Primfaktorzerlegung und zu den Primzahlen sind so genau wie möglich zu beantworten.

Machen Sie die exakte Definition von Primzahlen!

Zahlen die genau zwei Teiler besitzen sind Primzahlen.

Eine Primzahl ist durch eins und sich selbs teilbar.

Null ist keine Primzahl.

Wie heissen die Zahlen, welche keine Primzahlen sind?

Zahlen, die nicht Primzahlen sind, heissen zusammengesetzte Zahlen.

Was ist mit der Zahl eins und zwei?

Die Zahl „EINS“ ist keine Primzahl.

Die Zahl „ZWEI“ ist die kleiste Primzahl und auch die einzige gerade Primzahl.

Stimmt die Aussage: Es gibt unendlich viele Primzahlen! Wer hat diese Aussage gemacht?

Ja, die Aussage stimmt.

Die Aussage hat „Euklid“ ein griechischer Mathematiker gemacht.

Wie bezeichnet man die Menge aller Primzahlen?

P, bezeichnet die Menge der Primzahlen.

Die Aussage hat „Euklid“ ein griechischer Mathematiker gemacht.

Wie bezeichnet man die Primzahlen mit Abstand 2?

Primzahlzwilinge haben den Abstand 2.

Beispiel: 3-5, 5-7, 11-13, 17-19, 29-31, 41 und 43, ….

Wer ist Eratosthenes?

Eratosthenes von Kyrene (Alexandrie, griechischer Gelehrter), Bibliothekar.

Berühmt ist er vor allem als Begründer der wissenschaftlichen Geographie.

Bestimmung des Erdumfangs bekanntesten wissenschaftlichen Leistungen und Primzwilinge haben den Abstand 2.

Primzahlerkennung: „Das Sieb des Eratosthenes!“

Wie findet man am leichtesten heraus, ob die vorliegende zahl eine Primzahl ist?

Überfrüfen, ob die Zahl nur durch sich selbst oder durch eins teilbahr ist.Mit dem Sieb des Eratosthenes.

14 Grösster gemeinsamer Teiler (ggT)

Was ist der ggT von zwei Zahlen? Wann wird das System des grössten gemeinsamen Teilers abgewendet? Machen Sie die Schreibe- und Lesedarstellung!

Der ggT von zwei Zahlen ist die grösste Zahl, durch welche die beiden gegebenen Zahlen geteilt werden können.

Muss ein Bruch geteilt bzw. gekürzt werden wir der ggT gesucht.

Beispiel: 12/24 = ½; der ggT=12 oder 56/84

Wir schreiben: ggT(a,b)

Wir lesen: ggT von a und b

Machen Sie die Primfaktorzerlegung der beiden Zahlen 140 und 504 mit der T-Methode und bestimmen Sie den ggT (Resultat in korrekter schreibweise)!

Formulierung des ggT:

Das ggT zweier Zahlen ist das **Produkt** der Primfaktoren, die **insgesamt gemeinsam** vorkommen.

15 Kleinster gemeinsamer Vielfacher (kgV)

Wann wird das System des kleinsten gemeinsamen Vielfachers abgewendet? Wie ist die Schreibdarstellung des kgV? Lösen Sie unten in den Karos ein eigenes Beispiel!

Müssen sie Brüche addieren, müssen diese zuerst gleichnennrig gemacht werden.
Beispiel 5/12 und 1/16.
Wir schreiben: kgV (a,b) und
Wir lesen: kgV von a und b

Machen Sie die Primfaktorzerlegung der beiden Zahlen 140 und 504 mit der T-Methode und bestimmen Sie den kgV (Resultat in korrekter schreibweise)!

Formulierung des kgV:

Der kgV zweier Zahlen ist das Produkt **aller gemeinsamen** Primfaktoren, **auch mehrfache** .

16 Primzahlen

Erstellen Sie eine Tabelle von 0-100 und schreiben Sie alle Primzahlen zwischen 0 und 100 in die Tabelle! Markieren Sie die Primzahlzwillinge!

2,3,5,7,11,13,17,19,23,29,31,37,41,43,47,53,59,61,67,71,73,79,83,89,93,97

Zerlegen Sie folgende Zahlen in Primfaktoren:

84*a*
24
40
132*d*

17 Primfaktorzerlegung

Stellen Sie die Zahlen 7800 und $495axy$ als Produkt von Primzahlen dar! Machen Sie eine exakte T-Darstellung der Berechnung!

18 Grösster gemeinsamer Teiler

Bestimmen Sie den ggT der Zahlen 56, 70, 42, 56 und 84. Machen Sie eine T-Darstellung und markieren die gemeinsamen Faktoren mit einer Farbe!

19 Berechnen Sie den ggT:

$28abx$
$112acx$
$224adx$
$336ax$

20 Berechnen Sie den ggT:

180
210
270
300

21 Berechnen Sie den ggT:

$306xyz$
$170yz$
$136xz$
$204z$

22 Berechnen Sie den ggT:

$2a + 2b$
$16x$
$28cx$

23 Berechnen Sie den ggT:

$4x + 4y$
$8a + 4b$

24 Berechnen Sie den kleinsten gemeinsame Vielfache von:

90

2
5
9

25 Berechnen Sie den kleinsten gemeinsame Vielfache von:

4
7
28

26 Berechnen Sie den kleinsten gemeinsame Vielfache von:

3
4
12
15
20

27 Berechnen Sie den kleinsten gemeinsame Vielfache von:

3
17
51
102

28 Berechnen Sie den kleinsten gemeinsame Vielfache von:

66
396
714
924

29 Berechnen Sie den kleinsten gemeinsame Vielfache von:

$5x$
$35cx$
$15c$

30 Berechnen Sie den kleinsten gemeinsame Vielfache von:

$4(a+1)$
$2(a+1)$
$15(a+1)$

31 Berechnen Sie den kleinsten gemeinsame Vielfache von:

$4x + 2y$
$6x + 3y$
$8x + 4y$

32 Berechnen Sie den kleinsten gemeinsame Vielfache von:

$$\boldsymbol{mn} + \boldsymbol{m} - 2\boldsymbol{n} - 2$$
$$\boldsymbol{mn} - \boldsymbol{m} - 2\boldsymbol{n} + 2$$
$$\boldsymbol{mn} + 2\boldsymbol{m} - 2\boldsymbol{n} - 4$$

33 Kürzen Sie nachfolgenden Bruch so weit wie möglich!

$$\frac{44b}{b}$$

44

34 Kürzen Sie nachfolgenden Bruch so weit wie möglich!

$$\frac{49ax}{7bx}$$

$$\frac{7a}{b}$$

35 Kürzen Sie nachfolgenden Bruch so weit wie möglich!

$$\frac{48n}{12bn}$$

$$\frac{4}{b}$$

36 Kürzen Sie nachfolgenden Bruch so weit wie möglich!

$$\frac{54ax}{9x}$$

$$6a$$

37 Kürzen Sie nachfolgenden Bruch so weit wie möglich!

$$\frac{3abcd}{bc}$$

$3ad$

38 Kürzen Sie nachfolgenden Bruch so weit wie möglich!

$$\frac{0{,}01ab}{0{,}1a}$$

$0{,}1b$

39 Kürzen Sie nachfolgenden Bruch so weit wie möglich!

$$\frac{18adx}{6bdx}$$

$$\frac{3a}{b}$$

40 Kürzen Sie nachfolgenden Bruch so weit wie möglich!

$$\frac{144cb}{12cd}$$

$$\frac{12b}{d}$$

41 Kürzen Sie nachfolgenden Bruch so weit wie möglich!

$$\frac{20 \cdot 18 \cdot 4 \cdot x}{30 \cdot 6 \cdot a}$$

$$\frac{8x}{a}$$

42 Kürzen Sie nachfolgenden Bruch so weit wie möglich!

$$\frac{24 \cdot 6 \cdot 4 \cdot ab}{12 \cdot 8}$$

$$6ab$$

43 Kürzen Sie nachfolgenden Bruch so weit wie möglich!

$$\frac{6a+6b}{6}$$

$a+b$

44 Kürzen Sie nachfolgenden Bruch so weit wie möglich!

$$\frac{8x-8y}{8}$$

$x-y$

45 Kürzen Sie nachfolgenden Bruch so weit wie möglich!

$$\frac{ax-bx}{x}$$

$a+b$

46 Kürzen Sie nachfolgenden Bruch so weit wie möglich!

$$\frac{36a-12b+18c}{6}$$

$6a-2b+3c$

47 Kürzen Sie nachfolgenden Bruch so weit wie möglich!

$$\frac{anx+bnx+cnx}{nx}$$

$a+b+c$

48 Kürzen Sie nachfolgenden Bruch so weit wie möglich!

$$\frac{26a+65b-39x}{13}$$

$2a+b-3c$

49 Kürzen Sie nachfolgenden Bruch so weit wie möglich!

$$\frac{8ac-4adx-2a}{2a}$$

$$4c+2dx-1$$

50 **Kürzen von Brüchen**

F248c Schreiben Sie die Potenzen aus, kürzen Sie die Brüche und schreiben das Resultat wieder als Potenz.

$$\frac{24a^2 \cdot x^2}{4ax} =$$

51 Kürzen Sie nachfolgenden Bruch so weit wie möglich!

$$\frac{24ad - 48bd + 96cd}{12d}$$

$2a - 4b + 8c$

52 **Kürzen von Brüchen**
Kürzen Sie so weit wie möglich.

F246c

$$\frac{8ab}{20ac} =$$

53 Kürzen Sie nachfolgenden Bruch so weit wie möglich!

$$\frac{39abd - 12acd}{3a}$$

$$(13b - 4c)d$$

54 **Kürzen von Brüchen**

F241b Schreiben Sie die Potenzen aus, kürzen Sie die Brüche und schreiben das Resultat wieder als Potenz. Welche Regeln können Sie davon ableiten?

$$\frac{5^4 \cdot 5^3}{5^5} =$$

Regeln für Potenzrechnen:

Exponenten mit der gleichen
Basis werden multipliziert,
indem man seine Potenzen
addiert!

Exponenten mit der gleichen
Basis werden dividiert,
indem man seine Potenzen
Subtrahiert!

(Basis, Exponent=Potenz)

55 Kürzen Sie nachfolgenden Bruch so weit wie möglich!

$$\frac{20a+8b-1c}{-4}$$

$$-5a-2b+3c$$

56 **Kürzen von Brüchen**

F240d Kürzen Sie den Bruch, indm Sie zuerst mit der T-Methode den grössten gemeinsamen Teiler (ggT) finden und dann den Zähler und den Nenner mit dieser Zahl teilen.

$$\frac{625}{375}=$$

57 Kürzen Sie nachfolgenden Bruch so weit wie möglich!

$$\frac{-6a+2a-8x}{-4ax}$$

$$\frac{a+2x}{ax}$$

58 **Addition von Brüchen**

F283b Addieren Sie die Brüche, damit Sie diese zuerst gleichnamig machen. Bilden Sie dazu das kgV der Nenner und erweitern Sie die Zähler entsprechend.

$$\frac{13}{45}+\frac{42}{75}+\frac{91}{175}=$$

59 Kürzen Sie nachfolgenden Bruch so weit wie möglich!

$$\frac{5ab}{15ac-20ab}$$

$$\frac{b}{3c-4b}$$

60 **Multiplikation von Dezimalzahlen**
Multiplizieren Sie die nachfolgenden Dezimalzahlen indem Sie diese zuerst auf Hundertstel runden und das zeite Mal erst das Resultat auf Hundertstel runden. Was stellen Sie fest?

$$10{,}245 \cdot 8{,}124 =$$

61 Kürzen Sie nachfolgenden Bruch so weit wie möglich!

$$\frac{6n+3x}{12n+15x}$$

$$\frac{6n+3x}{12n+15x}$$

62 **Brüche nach Text schreiben**
Schreiben Sie einen Bruch nach folgenden Angaben auf: Der Nenner ist das Produkt von c^3 und 88, der Zähler die Differenz von a^2 und 6.

63 Kürzen Sie nachfolgenden Bruch so weit wie möglich!

$$\frac{(a+n)3x}{ax(a+n)}$$

$$\frac{3}{a}$$

64 **Brüche umwandeln**
Wandeln Sie den Bruch in eine gemischte oder eine natürliche Zahl um.

$$\frac{71}{18} =$$

65 Kürzen Sie nachfolgenden Bruch so weit wie möglich!

$$\frac{15a-6ab}{20c-8bc}$$

$$\frac{3a}{4c}$$

66 **Brüchteil von Einheiten**
Geben Sie das Resultat in der kleineren der beiden Einheiten an.

$\frac{5}{7}$ von $3hl \quad 92l$

67 Kürzen Sie nachfolgenden Bruch so weit wie möglich!

$$\frac{15a+7ac+42ab}{70ab+14ac+7ab}$$

$$\frac{15+7c+42b}{70b+14c+7b}$$

Lösung:

$$\frac{15a+7ac+42ab}{70ab+14ac+7ab}=$$

$$\frac{a(15+7c+42b)}{a(70b+14c+7b)}=$$

$$\frac{15+7c+42b}{70b+14c+7b}$$

68 Kürzen Sie nachfolgenden Bruch so weit wie möglich!

$$-\frac{b-2}{2-b}$$

1

69 **Bruchteil von Einheiten**

Berechnen Sie den zwölften Teil von einem viertel von $25h\ \ 36\min$.

70 Kürzen Sie nachfolgenden Bruch so weit wie möglich!

1

$$-\frac{-a+x}{a-x}$$

71 **Vergleichen von Bruchzahlen**
Ordnen Sie die Brüche mit dem Zeichen „>“.

$\frac{7}{8}, \frac{8}{9}$ und $\frac{31}{36}$

72 Kürzen Sie nachfolgenden Bruch so weit wie möglich!

$$-\frac{(3a+n)(b-c)}{c-b}$$

$3a+n$

73 **Gleichnamig machen**

Machen Sie die nachfolgenden Brüche gleichnamig.

$\frac{5s}{m}, \frac{3}{mn}, \frac{mn}{3}$ und $\frac{m}{n}$

74 Kürzen Sie nachfolgenden Bruch so weit wie möglich!

$$-\frac{(5x-b)(2a+c)}{-c-2a}$$

$5x-b$

75 **Unbekannte in einem Bruch bestimmen**
Bestimmen Sie den x-Wert in der nachfolgenden Gleichung.

$$\frac{16}{24} = \frac{1028}{x}$$

76 Kürzen Sie nachfolgenden Bruch so weit wie möglich!

$$\frac{3(a+b)}{5(a+b)}$$

$$\frac{3}{5}$$

77 **Kürzen von einem Bruch**
Kürzen Sie so weit wie möglich.

$$\frac{34 \cdot 128}{8 \cdot 17 \cdot 32} =$$

78 Kürzen Sie nachfolgenden Bruch so weit wie möglich!

$$\frac{3ab - 6ac}{3bx - 6cx}$$

$$\frac{a}{x}$$

Lösung:

$$\frac{3ab - 6ac}{3bx - 6cx} =$$

$$\frac{3a(b - 2c)}{3x(b - 2c)} =$$

$$\frac{a}{x}$$

79 **Bruch, Dezimalbruch und Prozentwert**
Vervollständigen Sie die nachfolgende Tabelle:

Bruch	Dezimalbruch	Prozentzahl [%]
$\frac{1}{4}$		
		$16\frac{2}{3}$
	0,125	
		100
$\frac{1}{5}$		

80 Kürzen Sie nachfolgenden Bruch so weit wie möglich!

$$\frac{ax+ay}{bx+by}$$

$$\frac{a}{b}$$

81 **Vergleichen von Bruchzahlen**

F265a Nennen Sie mindestens 5 verschiedene Brüche, die zwischen den beiden unteren Brüchen zu liegen kommen.

$\frac{1}{3}$ und $\frac{5}{6}$

82 Kürzen Sie nachfolgenden Bruch so weit wie möglich!

$$\frac{15x-6bx}{20c-8bc}$$

$$\frac{3x}{4c}$$

Lösung:

$$\frac{15x-6bx}{20c-8bc}=$$

$$\frac{3x(5-2b)}{4c(5-2b)}=$$

$$\frac{3x}{4c}$$

83 **Vergleichen von Bruchtahlen**

Suchen Sie alle natürlichen Zahlen, die man für x einsetzen kann.

F263a Schreiben Sie die Lösungsmenge in der aufzählenden und in der beschreibenden Form auf.

Beispiel: $x = 3;4;5$ und $L = \{x \in N / 3 \leq x \leq 5\}$

$$1 > \frac{x}{12} > \frac{3}{4}$$

84 **Ordnen von Brüchen**

Ordnen Sie die nachfolgenden Brüche der Grösse nach.

F255a

$\frac{1}{2}$, $\frac{5}{8}$ und $\frac{4}{9}$

85 Kürzen Sie nachfolgenden Bruch so weit wie möglich!

$$\frac{5x(a+n)}{(n+a)15bx}$$

$$\frac{1}{3b}$$

86 Kürzen Sie nachfolgenden Bruch so weit wie möglich!

$$-\frac{x-a}{a-x}$$

$$1$$

87 **Brüche vergleichen**

F249 Suchen Sie zu jedem Bruch auf der linken Seite einen gleichwertigen auf der rechten Seite.

$\frac{2}{4}, \frac{6}{9}, \frac{50}{60}, \frac{4}{12}, \frac{8}{20}, \frac{30}{100}$ $\frac{3}{10}, \frac{2}{5}, \frac{2}{3}, \frac{1}{3}, \frac{1}{2}, \frac{5}{6}$

88 Kürzen Sie nachfolgenden Bruch so weit wie möglich!

$$\frac{25ab-5az}{15bx-3xz-5ab+az}$$

$$\frac{5a}{3x-a}$$

Lösung:

$$\frac{25ab-5az}{15bx-3xz-5ab+az}=$$

$$\frac{5a(5b-z)}{3x(5b-z)-a(5b-z)}=$$

$$\frac{5a(5b-z)}{(3x-a)(5b-z)}=$$

$$\frac{5a}{3x-a}$$

89 Kürzen Sie nachfolgenden Bruch so weit wie möglich!

$$\frac{2ax+2cx-5ay-5cy}{3a+3c}$$

$$\frac{(2x-5y)}{3}$$

Lösung:

$$\frac{2x(a+c)-5y(a+c)}{3(a+c)}=$$

$$\frac{(2x-5y)(a+c)}{3(a+c)}=$$

$$\frac{(2x-5y)}{3}$$

90 Kürzen Sie nachfolgenden Bruch so weit wie möglich!

$$\frac{2ab+3ay-2bx-3xy}{2bc+3cy-2bx-3xy}$$

$$\frac{a-x}{c-x}$$

Lösung:

$$\frac{2ab+3ay-2bx-3xy}{2bc+3cy-2bx-3xy}=$$

$$\frac{a(2b+3y)-x(2b+3y)}{c(2b+3y)-x(2b+3y)}=$$

$$\frac{(a-x)(2b+3y)}{(c-x)(2b+3y)}=$$

$$\frac{(a-x)}{(c-x)}$$

91 Bestimmen Sie den Bruch, der genau in der Mitte der zwei angegebenen Brüche liegt. Tipp: Brüche zuerst gleichnamig machen, wo sie es noch nicht sind.

F260a

$\frac{4}{5}$ und $\frac{5}{4}$

92 Kürzen Sie nachfolgenden Bruch so weit wie möglich!

$$\frac{15AN+10AP-3BN-2BP}{15AN+3BN+10AP+2BP}$$

$$\frac{5A-B}{5A+B}$$

Lösung:

$$\frac{15AN+10AP-3BN-2BP}{15AN+3BN+10AP+2BP}=$$

$$\frac{5A(3N+2P)-B(3N-2P)}{15AN+10AP+3BN+2BP}=$$

$$\frac{5A(3N+2P)-B(3N-2P)}{5A(3N+2P)+B(3N+2P)}=$$

$$\frac{(5A-B)(3N+2P)}{(5A+B)(3N+2P)}=$$

$$\frac{(5A-B)}{(5A+B)}$$

93 Erweitern Sie nachfolgenden Bruch mit (a):

$$\frac{5a}{2}$$

$$\frac{5a^2}{2a}$$

94 **Natürliche Zahl suchen**

F261 Bestimmen Sie die natürliche Zahl, die am nächsten bei der gegebenen Bruchzahl liegt.

$$\frac{35}{8}$$

95 Erweitern Sie nachfolgenden Bruch mit $(-2x)$:

$$\frac{-10bx}{-14ax}$$

$$\frac{5b}{7a}$$

Lösung:

$$\frac{5b}{7a} =$$

$$\frac{(5b)(-2x)}{(7a)(-2x)} =$$

$$\frac{-10bx}{-14ax}$$

96 Erweitern Sie nachfolgenden Bruch mit (-1):

$$\frac{3c}{3x+7a}$$

97 Addition und Subtraktion von Brüchen

Addieren Sie die nachfolgenden Brüche.

$$\frac{a^2}{a-b} - \frac{b^2}{b+a} =$$

98 Erweitern Sie nachfolgenden Bruch mit $(3a)$:

$$\frac{8c+4a}{x}$$

99 Erweitern Sie nachfolgenden Bruch mit $(-2x)$:

$$\frac{2ab+3ad-7ac}{5ab+7ac}$$

Lösung:

$$\frac{2ab+3ad-7ac}{5ab+7ac}=$$

$$\frac{(2ab+3ad-7ac)(-2x)}{(5ab+7ac)(-2x)}=$$

$$\frac{-4abx-6adx+14acx}{-10abx-14acx}$$

100 **Kürzen von Brüchen**
Kürzen Sie den nachfolgenden Bruch so weit wie möglich wandeln Sie das Resultat in einen Dezimalbruch um und runden Sie den Wert auf Hundertstel genau.

$$\frac{648}{1080}=$$

101 Erweitern Sie nachfolgenden Bruch mit $(-0{,}2n)$:

$$\frac{1{,}3x+3{,}2a-1{,}8b}{1{,}4a-3{,}6x}$$

Lösung:

$$\frac{1{,}3x+3{,}2a-1{,}8b}{1{,}4a-3{,}6x}=$$

$$\frac{(1{,}3x+3{,}2a-1{,}8b)(-0{,}2n)}{(1{,}4a-3{,}6x)(-0{,}2n)}=$$

$$\frac{-0{,}26nx-6{,}4an+0{,}36bn}{-0{,}28an+0{,}72nx}$$

102 Bringen Sie den nachfolgenden Bruch auf den neben dem Bruch in Klammer stehenden Nenner!

$$\frac{8ac}{4bc}$$

$$\frac{2a}{b} \qquad (4bc)$$

103 Runden

Runden Sie den Wert $3{,}45636$ auf:

a) Ganze,
b) Zehntel,
c) Hundertstel und
d) Tausendstel!

104 Bringen Sie den nachfolgenden Bruch auf den neben dem Bruch in Klammer stehenden Nenner!

$$\frac{28bx}{21ab}$$

$$\frac{4x}{3a} \qquad (21ab)$$

105 Bringen Sie den nachfolgenden Bruch auf den neben dem Bruch in Klammer stehenden Nenner!

$$\frac{49ac}{-21bc}$$

$$\frac{7a}{-3b} \quad (-21bc)$$

106 **Rechenoperationen**
Führen Sie nachfolgende Rechnungen handschriftlich aus! Jeder Berechnungsschritt muss ersichtlich sein.

a) $3{,}42 \cdot 54{,}2 =$
b) $0{,}459 : 0{,}9 =$
c) $45{,}56 - : 1{,}45 - 22{,}532 =$

107 Bringen Sie den nachfolgenden Bruch auf den neben dem Bruch in Klammer stehenden Nenner!

$$\frac{15x}{-25y}$$

$$\frac{-3x}{5y} \quad (-25y)$$

108 Bringen Sie den nachfolgenden Bruch auf den neben dem Bruch in Klammer stehenden Nenner!

$$\frac{63ac}{28bc}$$

$$\frac{-9a}{-7b} \quad (28bc)$$

109 Brüche ordnen

Ordnen Sie nachfolgende Brüche unter verwendung des Zeichens „<“:

$\frac{12}{15}$, $\frac{3}{4}$, $\frac{2}{3}$ und $\frac{7}{9}$!

110 Bringen Sie den nachfolgenden Bruch auf den neben dem Bruch in Klammer stehenden Nenner!

$$\frac{-20xz}{-36yz}$$

$\frac{5x}{9y}$ $(-36yz)$

111 Bringen Sie den nachfolgenden Bruch auf den neben dem Bruch in Klammer stehenden Nenner!

$$\frac{4a(x-y)}{-12ay}$$

$$\frac{x-y}{-3y} \quad (-12ay)$$

112 **Proportionen**
Bestimmen Sie die Zahl, welche für die Variable x steht!

a) $\frac{16}{9} = \frac{176}{x}$

b) $\frac{45}{x} = \frac{405}{22}$

113 Bringen Sie den nachfolgenden Bruch auf den neben dem Bruch in Klammer stehenden Nenner!

$$\frac{-8b(2x+3y)}{32ab}$$

$$\frac{2x+3y}{-4a} \qquad (32ab)$$

114 Bringen Sie den nachfolgenden Bruch auf den neben dem Bruch in Klammer stehenden Nenner!

$$\frac{-6ab(5x-6y)}{-42abz}$$

$$\frac{5x-6y}{7z} \qquad (-42abz)$$

115 Gleichnamig machen

Machen Sie die Brüche gleichnamig!

a) $\frac{5}{24}$, $2\frac{8}{15}$, $\frac{3}{16}$ und $\frac{4}{9}$

b) $\frac{3}{xy}$, $\frac{2x}{y^3}$, $\frac{2p}{4x^2}$ und 5

116 Bringen Sie den nachfolgenden Bruch auf den neben dem Bruch in Klammer stehenden Nenner!

$$\frac{7x(9a-7b)}{-35cx}$$

$$\frac{9a-7b}{-5c} \qquad (-35cx)$$

117 Bringen Sie den nachfolgenden Bruch auf den neben dem Bruch in Klammer stehenden Nenner!

$$\frac{2c(3a-2b)}{(8cx+4cy)}$$

$$\frac{3a-2b}{4x+2y} \qquad (8cx+4cy)$$

118 **Kürzen**
Kürzen Sie die nachfolgenden Werte so weit wie möglich!

a) $\frac{48'200}{5 \cdot 25 \cdot 16}$

b) $\frac{169a^2bc}{195b^2c}$

c) $\frac{120}{4'800}$

119 Bringen Sie den nachfolgenden Bruch auf den neben dem Bruch in Klammer stehenden Nenner!

$$\frac{2(a-3b)}{6x-2}$$

$$\frac{a-3b}{3x-1} \qquad (6x-2)$$

120 **Bruch, Dezimalbruch und Prozentwert**
Vervollständigen Sie die nachfolgende Tabelle:

Bruch	Dezimalbruch	Prozentzahl [%]
$\frac{1}{6}$		
		87,5
	$0,\overline{6}$	

121 Erweitern Sie folgebden Bruch auf den neuen Nenner und bestimmen dabei den Erweiterungsfaktor! $28x$

$$\frac{4x}{3a} = \frac{?}{21a}$$? = Erweiterungsfaktor

122 Erweitern Sie folgebden Bruch auf den neuen Nenner und bestimmen dabei den Erweiterungsfaktor! $25abc$

$$\frac{5ab}{7xy} = \frac{?}{35cxy}$$? = Erweiterungsfaktor

123 Erweitern Sie folgebden Bruch auf den neuen Nenner und bestimmen dabei den Erweiterungsfaktor! $21ac$

$$\frac{7a}{-3b} = \frac{?}{-21bc}$$? = Erweiterungsfaktor

124 Erweitern Sie folgebden Bruch auf den neuen Nenner und bestimmen dabei den Erweiterungsfaktor! $15x$

$$\frac{-3x}{5y} = \frac{?}{-25y}$$? = Erweiterungsfaktor

125 Erweitern Sie folgebden Bruch auf den neuen Nenner und bestimmen dabei den Erweiterungsfaktor! $36ac$

$$\frac{-9a}{-7b} = \frac{?}{28bc}$$? = Erweiterungsfaktor

126 Erweitern Sie folgebden Bruch auf den neuen Nenner und bestimmen dabei den Erweiterungsfaktor! $-20xz$

$$\frac{5x}{9y} = \frac{?}{-36yz}$$? = Erweiterungsfaktor

127 Erweitern Sie folgebden Bruch auf den neuen Nenner und bestimmen dabei den Erweiterungsfaktor! $7n(2x-3y)$

$$\frac{2x-3y}{5ab}=\frac{?}{35abn}$$? = Erweiterungsfaktor

128 Erweitern Sie folgebden Bruch auf den neuen Nenner und bestimmen dabei den Erweiterungsfaktor! $4a(x-y)$

$$\frac{x-y}{3y}=\frac{?}{12ay}$$? = Erweiterungsfaktor

129 Erweitern Sie folgebden Bruch auf den neuen Nenner und bestimmen dabei den Erweiterungsfaktor!

$2(a+3b)$

$$\frac{a+3b}{3x-1}=\frac{?}{6x-2}$$

? = Erweiterungsfaktor

130 Erweitern Sie folgebden Bruch auf den neuen Nenner und bestimmen dabei den Erweiterungsfaktor!

$-8b(2x+3y)$

$$\frac{2x+3y}{-4a}=\frac{?}{32ab}$$

? = Erweiterungsfaktor

131 Erweitern Sie folgebden Bruch auf den neuen Nenner und bestimmen dabei den Erweiterungsfaktor!

$-6ab(5x-3y)$

$$\frac{5x-6y}{7z}=\frac{?}{-42abz}$$? = Erweiterungsfaktor

132 Erweitern Sie folgebden Bruch auf den neuen Nenner und bestimmen dabei den Erweiterungsfaktor!

$3y(9a-7b)$

$$\frac{9a-7b}{5c+3x}=\frac{?}{15cy+9xy}$$? = Erweiterungsfaktor

133 Erweitern Sie folgebden Bruch auf den neuen Nenner und bestimmen dabei den Erweiterungsfaktor!

$7xy(3c+2d)$

$$\frac{3c+2d}{5a-3b}=\frac{?}{35axy-21bxy}$$

? = Erweiterungsfaktor

134 Erweitern Sie folgebden Bruch auf den neuen Nenner und bestimmen dabei den Erweiterungsfaktor!

$(2m-3n)(5x-y)$

$$\frac{5x-y}{3a-2b}=\frac{?}{6am-9an-4bm+6bn}$$

? = Erweiterungsfaktor

135 Erweitern Sie folgebden Bruch auf den neuen Nenner und bestimmen dabei den Erweiterungsfaktor!

$7x(3b+c)$

$$\frac{7x}{a+n} = \frac{?}{(a+n)(3b+c)}$$

? = Erweiterungsfaktor

136 Erweitern Sie folgebden Bruch auf den neuen Nenner und bestimmen dabei den Erweiterungsfaktor!

$(4c-3b)(5x-3a)$

$$\frac{5x-3a}{2y-d} = \frac{?}{8cy-4cd+6by-3bd}$$

? = Erweiterungsfaktor

137 Erweitern Sie folgebden Bruch auf den neuen Nenner und bestimmen dabei den Erweiterungsfaktor!

$(x-1)(3a+b)$

$$\frac{3a+b}{m-1}=\frac{?}{mx-m-x+1}$$

? = Erweiterungsfaktor

138 Erweitern Sie folgebden Bruch auf den neuen Nenner und bestimmen dabei den Erweiterungsfaktor!

$(3x-4y)(4c+3d)$

$$\frac{4c+3d}{3a-4b}=\frac{?}{9ax-12ay-12bx+16by}$$

? = Erweiterungsfaktor

139 Vereinfachen Sie so weit wie möglich!

$$\frac{2}{a}-\frac{1}{a}$$

140 Vereinfachen Sie so weit wie möglich!

$$\frac{4}{x}-\frac{2}{x}$$

141 Vereinfachen Sie so weit wie möglich!

$$\frac{5b}{x} - \frac{3b}{x}$$

142 Vereinfachen Sie so weit wie möglich!

$$\frac{5a}{11} + \frac{2a}{11} - \frac{4a}{11} + \frac{8a}{11}$$

143 Vereinfachen Sie so weit wie möglich!

$$\frac{16ab}{3a} - \frac{14ac}{3a} + \frac{15ac}{3a}$$

144 Vereinfachen Sie so weit wie möglich!

$$\frac{4x}{3b} - \frac{18bx}{3b} + \frac{20x}{3b}$$

145 Vereinfachen Sie so weit wie möglich!

$$\frac{n+x}{3}+\frac{n-x}{3}$$

146 Vereinfachen Sie so weit wie möglich!

$$\frac{n+x}{4}-\frac{n-x}{4}$$

147 Vereinfachen Sie so weit wie möglich!

$$\frac{6ab+x}{5c}-\frac{ab-x}{5c}$$

148 Vereinfachen Sie so weit wie möglich!

$$\frac{2+a}{x}-\frac{2-2a+5b}{x}$$

149 Vereinfachen Sie so weit wie möglich!

$$\frac{3a+5b}{a}-\frac{5b+8a}{a}$$

150 Vereinfachen Sie so weit wie möglich!

$$\frac{x+y}{2}-\frac{x-y}{2}$$

151 Vereinfachen Sie so weit wie möglich!

9

$$\frac{ab+c}{2a}-\frac{ab-c}{2a}$$

152 Vereinfachen Sie so weit wie möglich!

$\frac{2}{5}y$

$$\frac{xy+y}{5}-\frac{xy-y}{5}$$

153 Vereinfachen Sie so weit wie möglich!

-8

$$\frac{x+7}{-2}+\frac{3}{-2}-\frac{x-6}{-2}$$

154 Vereinfachen Sie so weit wie möglich!

$b-a$

$$\frac{5a+b}{-5}-\frac{a+b3}{5}-\frac{a+7b}{-5}$$

155 Vereinfachen Sie so weit wie möglich!

$$\frac{11b+ab}{5b}-\frac{2b-4ab}{5b}-\frac{4b-5ab}{5b}$$

$2a+1$

156 Vereinfachen Sie so weit wie möglich!

$$\frac{3+a}{7a}-\frac{6-a}{-7a}+\frac{7a-5}{-7a}$$

$\frac{2-a}{a}$

157 Vereinfachen Sie so weit wie möglich!

$$\frac{4x+5y+6z}{3a}-\frac{3x-6y-6z}{3a}$$

$$\frac{x+11y+12z}{3a}$$

158 Vereinfachen Sie so weit wie möglich!

$$\frac{1+a}{b}-\frac{1-2a+5b}{b}$$

$$\frac{3a-5b}{b}$$

159 Vereinfachen Sie so weit wie möglich!

$x + y$

$$\frac{mx+my}{m+n}+\frac{nx+ny}{n+m}$$

160 Vereinfachen Sie so weit wie möglich!

$x - y$

$$\frac{mx-my}{m+n}+\frac{nx-ny}{n+m}$$

161 Vereinfachen Sie so weit wie möglich!

x

$$\frac{ax+y}{a+n}+\frac{nx-y}{a+n}$$

162 Vereinfachen Sie so weit wie möglich!

$x+y$

$$\frac{ax+ay}{a+n}+\frac{nx-ny}{a+n}$$

163 Vereinfachen Sie so weit wie möglich!

$$\frac{3x+2y}{a+b}-\frac{3x+2y}{a+b}$$

$$\frac{-4x}{a+b}$$

164 Vereinfachen Sie so weit wie möglich!

$$\frac{ax-ay}{a+n}+\frac{nx-ny}{n+a}$$

$$x-y$$

165 Vereinfachen Sie so weit wie möglich!

$$\frac{17ax-5ab}{5x+2b}-\frac{2ax-11ab}{5x+2b}$$

$3a$

166 Vereinfachen Sie so weit wie möglich!

$$\frac{11by+18ax}{x-y}-\frac{7ax-2by}{y-x}+\frac{7ax-4by}{-(x-y)}$$

$$\frac{18ax+13by}{x-y}$$

167 Vereinfachen Sie so weit wie möglich! 6

$$\frac{5c+4d}{c+d}-\frac{8c-13d}{c+d}+\frac{9c-11d}{c+d}$$

168 Vereinfachen Sie so weit wie möglich! 9

$$\frac{9a}{a+b}+\frac{9b}{a+b}$$

169 Vereinfachen Sie so weit wie möglich!

$$\frac{7x}{x+1}+\frac{7}{x+1}$$

7

170 Vereinfachen Sie so weit wie möglich!

$$\frac{7x-5y}{x-y}+\frac{8x+3y}{x-y}-\frac{8x-9y}{x-y}$$

$$\frac{7(x+y)}{x-y}$$

171 Vereinfachen Sie so weit wie möglich!

$3a$

$$\frac{17ax-5ab}{5x+2b}-\frac{2ax-11ab}{5x+2ab}$$

172 Vereinfachen Sie so weit wie möglich!

6

$$\frac{5c+4d}{c+d}-\frac{13d-8c}{-d-c}+\frac{9c-11d}{c+d}$$

173 Vereinfachen Sie so weit wie möglich!

7

$$\frac{7x-5y}{x-y}-\frac{8x+3y}{y-x}-\frac{8x+5y}{x-y}$$

174 Vereinfachen Sie so weit wie möglich!

$18a$

$$\frac{11ay+18ax}{x+y}+\frac{7ax-2ay}{y+x}+\frac{7ax-9ay}{-(x+y)}$$

175 Vereinfachen Sie so weit wie möglich bzw. fassen Sie die Ausdrücke so weit wie möglich zusammen.

$$\frac{2a}{2} - \frac{2a}{4}$$

176 Vereinfachen Sie so weit wie möglich bzw. fassen Sie die Ausdrücke so weit wie möglich zusammen.

$$\frac{3x}{6} - \frac{5x}{9}$$

177 Vereinfachen Sie so weit wie möglich bzw. fassen Sie die Ausdrücke so weit wie möglich zusammen.

$$\frac{4a}{9}-\frac{8b}{27}$$

178 Vereinfachen Sie so weit wie möglich bzw. fassen Sie die Ausdrücke so weit wie möglich zusammen.

$$\frac{7b}{10}-\frac{9a}{20}+\frac{12c}{30}$$

179 Vereinfachen Sie so weit wie möglich bzw. fassen Sie die Ausdrücke so weit wie möglich zusammen.

$$\frac{3a-4b}{4}+\frac{a+6b}{3}-\frac{7a+b}{6}$$

180 Vereinfachen Sie so weit wie möglich bzw. fassen Sie die Ausdrücke so weit wie möglich zusammen.

$$\frac{4x-8y+5z}{2}-\frac{3x+7y-2z}{6}$$

181 Vereinfachen Sie so weit wie möglich bzw. fassen Sie die Ausdrücke so weit wie möglich zusammen.

$$\frac{2a+3b-c}{5}-\frac{5a+b+4c}{3}-3a$$

182 Vereinfachen Sie so weit wie möglich bzw. fassen Sie die Ausdrücke so weit wie möglich zusammen.

$$\frac{3ax-4bx-5cx}{3}-\frac{7ax-4bx}{15}+2cx$$

183 Vereinfachen Sie so weit wie möglich bzw. fassen Sie die Ausdrücke so weit wie möglich zusammen.

$$\frac{48ab+61ac}{6}-\frac{56ab-74ac}{7}$$

184 Vereinfachen Sie so weit wie möglich bzw. fassen Sie die Ausdrücke so weit wie möglich zusammen.

$$\frac{28y+25x}{5}+\frac{36x-35y}{7}$$

185 Vereinfachen Sie so weit wie möglich bzw. fassen Sie die Ausdrücke so weit wie möglich zusammen.

$$\frac{16ac+12ab}{4}-\frac{20ac+26ab}{5}$$

186 Vereinfachen Sie so weit wie möglich bzw. fassen Sie die Ausdrücke so weit wie möglich zusammen.

$$\frac{a+3b}{2}+\frac{3a-b}{4}+\frac{2a-5y}{8}$$

187 Machen Sie nachfolgende ungleichnamige Brüche gleichnamig und addieren Sie die zwei Brüche!

$$\frac{1}{4}$$

$$\frac{1}{12}$$

188 Machen Sie nachfolgende ungleichnamige Brüche gleichnamig und addieren Sie die zwei Brüche!

$$\frac{5x}{12a}$$

$$\frac{8x}{15b}$$

189 Machen Sie nachfolgende ungleichnamige Brüche gleichnamig und addieren Sie die zwei Brüche!

$$\frac{7b}{12a}$$

$$\frac{9d}{16c}$$

190 Machen Sie nachfolgende ungleichnamige Brüche gleichnamig und addieren Sie die zwei Brüche!

$$\frac{5a}{6x};\ \frac{3b}{8x};\ \frac{4a}{5x};\ \frac{7b}{12x};\ \frac{2a}{108x}$$

191 Machen Sie nachfolgende ungleichnamige Brüche gleichnamig und addieren Sie die zwei Brüche!

$$\frac{5x}{4x-2}\,;\ \frac{2x}{6x-3}$$

192 Machen Sie nachfolgende ungleichnamige Brüche gleichnamig und addieren Sie die zwei Brüche!

$$\frac{2a}{4x-2y}\,;\ \frac{3b}{6x-3y}\,;\ \frac{4c}{8x-4y}$$

193 Machen Sie nachfolgende ungleichnamige Brüche gleichnamig und addieren Sie die zwei Brüche!

$$\frac{3c+1}{(2x-4y)(b-3a)};\ \frac{4c-1}{(6a-2b)(2y-x)}$$

194 Machen Sie nachfolgende ungleichnamige Brüche gleichnamig und addieren Sie die zwei Brüche!

$$\frac{5x+3y}{3a}-\frac{2x+5y}{6b}-\frac{8x+6y}{6ab}$$

195 Schreiben Sie als einen gekürzten Bruch.

$$1-a-\frac{2a}{a-1}$$

$$\frac{a^2+1}{1-a}$$

196 Schreiben Sie als einen gekürzten Bruch.

$$\frac{u^2}{u+1}-u$$

$$\frac{-1}{u+1}$$

197 Schreiben Sie als einen gekürzten Bruch.

$$5z - 1 + \frac{3}{z}$$

$$\frac{5z^2 - z + 3}{z}$$

198 Schreiben Sie als algebraische Summe mit möglichst einfachen Summenden.

$$\frac{2a + 5 - b}{b} =$$

$$\frac{2a}{b} + \frac{5}{b} - 1$$

199 Schreiben Sie als algebraische Summe mit möglichst einfachen Summenden.

$$\frac{10a+2}{5}$$

$$2a+\frac{2}{5}$$

200 Schreiben Sie als algebraische Summe mit möglichst einfachen Summenden.

$$\frac{12m-8n+2}{-4}$$

$$-3m+2n-\frac{1}{2}$$

201 Schreiben Sie als algebraische Summe mit möglichst einfachen Summenden.

$$\frac{12x^3 - x^2 + 9}{3x}$$

$$4x^2 - \frac{1}{3}x + \frac{3}{x}$$

202 Schreiben Sie als algebraische Summe mit möglichst einfachen Summenden.

$$\frac{a^2 - a - 1}{a^2}$$

$$1 - \frac{1}{a} - \frac{1}{a^2}$$

203 Schreiben Sie als algebraische Summe mit möglichst einfachen Summenden.

$$\frac{8m^2 + 12mn - 4n^2 - (4mn)^2}{-4m^2n}$$

$$-\frac{2}{n} - \frac{3}{m} + \frac{n}{m^2} + 4n$$

204 Schreiben Sie als einen gekürzten Bruch.

$$\frac{u}{u+v} - \frac{u-v}{2(u+v)}$$

$$\frac{1}{2}$$

205 Schreiben Sie als algebraische Summe mit möglichst einfachen Summenden.

$x-1$

$$\frac{x^2-1+2x}{x+1}$$

206 Schreiben Sie als algebraische Summe mit möglichst einfachen Summenden.

$x-1$

$$\frac{x^2-1+2x}{x+1}$$

207 Schreiben Sie als einen gekürzten Bruch.

$$\frac{m-n}{m+n}-\frac{m+n}{m-n}$$

$$\frac{4mn}{n^2-m^2}$$

208 Schreiben Sie als einen gekürzten Bruch.

$$\frac{3}{x-2}+\frac{2}{2-x}$$

$$\frac{1}{x-2}$$

209 Schreiben Sie als einen gekürzten Bruch.

$$\frac{3}{x-2}+\frac{2}{2-x}$$

$$\frac{1}{x-2}$$

210 Schreiben Sie als einen gekürzten Bruch.

$$\frac{m}{m-n}-\frac{n}{n-m}-\frac{2mn}{m^2-n^2}$$

$$\frac{(m-n)^2}{m^2-n^2}$$

211 Schreiben Sie als algebraische Summe mit möglichst einfachen Summenden.

$$\frac{2(a+b)-2a^2}{a+b}$$

$$2a-\frac{2a^2}{a+b}$$

212 Schreiben Sie als einen gekürzten Bruch.

$$\frac{(3x-2)^2}{4-9x^2}+\frac{27x^2-12}{27x^2-36x+12}$$

$$\frac{24x}{9x^2-4}$$

213 Schreiben Sie als einen gekürzten Bruch.

$$\frac{7a-2a^2}{1-4a^2}+\frac{a+1}{2a-1}-\frac{2a}{2a+1}$$

$$\frac{-1}{2a+1}$$

214 Schreiben Sie als einen gekürzten Bruch.

$$\frac{m+13}{m^2+m-6}-\frac{m+1}{m^2-3m+2}$$

$$\frac{8}{(m+3)(m-1)}$$

215 Schreiben Sie als einen gekürzten Bruch.

$$\frac{x+5}{x^2+-2x-3}+\frac{9x-7}{x^2-x-6}-\frac{4x+3}{x^2+3x+2}$$

$$\frac{6}{(x-3)}$$

216 Schreiben Sie als einen gekürzten Bruch.

$$\frac{a+b}{a^2-ab}-\frac{a-b}{ab+b^2}+\frac{a^2-3ab}{a^2b-b^3}$$

$$\frac{b}{a(a-b)}$$

217 Schreiben Sie als einen gekürzten Bruch.

$$\frac{1}{h-1}-\frac{4}{4h+4}+\frac{h-2}{h^2-h-2}-\frac{3h+6}{3h^2+3h+3}$$

$$\frac{3}{h^3-1)}$$

218 Schreiben Sie als einen gekürzten Bruch.

$$\frac{n+1}{2n-2}+\frac{2n^2-3n}{n^2+n}+\frac{n^2+3}{2-2n^2}$$

$$\frac{2(n-1)}{(n+1)}$$

219 Schreiben Sie als einen gekürzten Bruch.

$$\frac{2ax-3by}{2x^2y-2xy^2}-\frac{2ax+3by}{2x^2y+2xy^2}-\frac{2ax-2ay}{x^3-x^2y-xy^2+y^3}$$

$$\frac{3b}{(y^2-x^2)}$$

220 **Primfaktorzerlegung für Potenzdarstellung**
Bestimmen Sie die Potenzdarstellung der Zahlen 95, 96, 97, 98 und 99 mit der T-Methode!

221 Primfaktorzerlegung für ggT und kgV

Bestimmen Sie den ggT(a,b) und den kgV(a,b) und das Produkt von a und b mit der T-Methode (a=18, b=24)!

222 Bruchgrösse erkennen

Ordnen Sie die Brüche $\frac{3}{20}$, $\frac{11}{75}$ und $\frac{1}{7}$ ihrer Grösse nach!

223 Menge der Viefachen

Was ist die Menge der Vielfachen? Machen Sie ein eigenes Beispiel mit der korrekten formalen Darstellung!

Die Menge der Vielfachen ist unendlich.

Die Menge der Viefachen wird mit der Multiplikation der natürlichen Zahlen gebildet.

Beispiel: Zahlen 7

Schreibweise: V_7=(7,14,21,…)

Eigenes Beispiel:

224 Gleichnamig nachen

Machen Sie die nachfolgenden Brüche gleichnamig!

$$\frac{1}{4}, \frac{1}{12}, \frac{3}{48}, \frac{4}{124}$$

225 Diagrammdarstellung (Teilermenge)

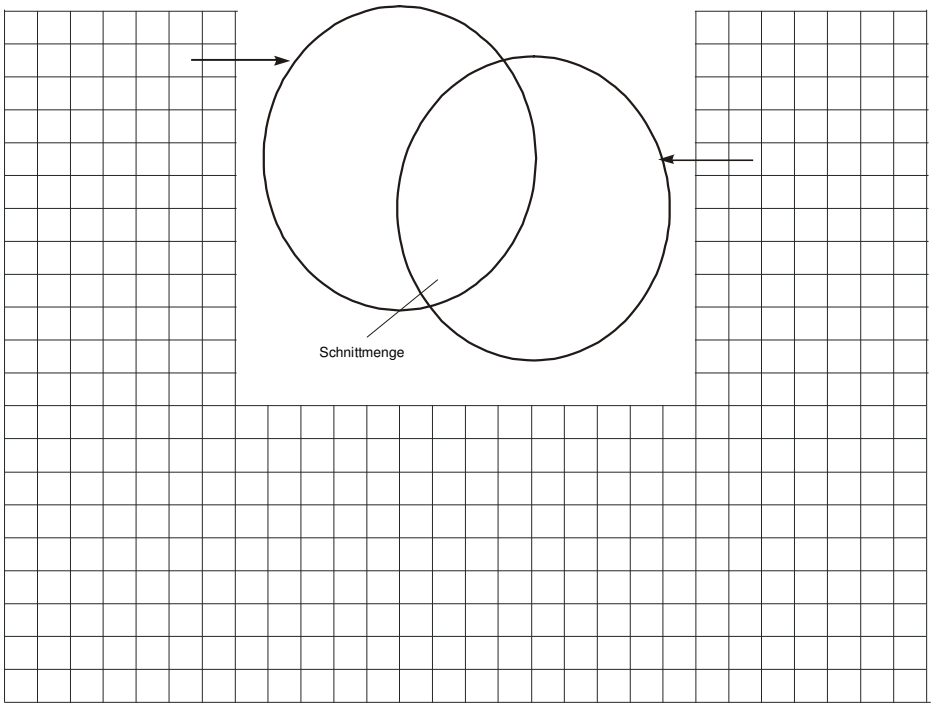

Die Menge aller Teiler einer Zahl heisst **Teilmenge** .

In einer **Teilmenge** befindet sich immer mindestens die Zahl

eins und die **Zahl selbst** .

Bestimmen Sie mit T-Methode die Teilmenge und zeichnen Sie die Teilmengen der Zahlen 120 und 216 in das unten stehende Mengendiagramm ein. In der Schnittmenge sind die gemeinsamen Teiler.

226 Teilerfremde Zahlen

Was sind Teilerfremde Zahlen? Machen Sie ein eigenes Beispiel mit der korrekten formalen Darstellung!

Bei Teilerfremden Zahlen ist die Schnittmenge nur die Zahl eins.

Beispiel: Zahlen 5 und 6

Schreibweise: $T_5 \cap T_6=(1,5) \cap (1,2,3,6)=(1)$

Eigene Beispiele:

227 Diagrammdarstellung (Teilermenge) des grössten gemeinsamen Teilers

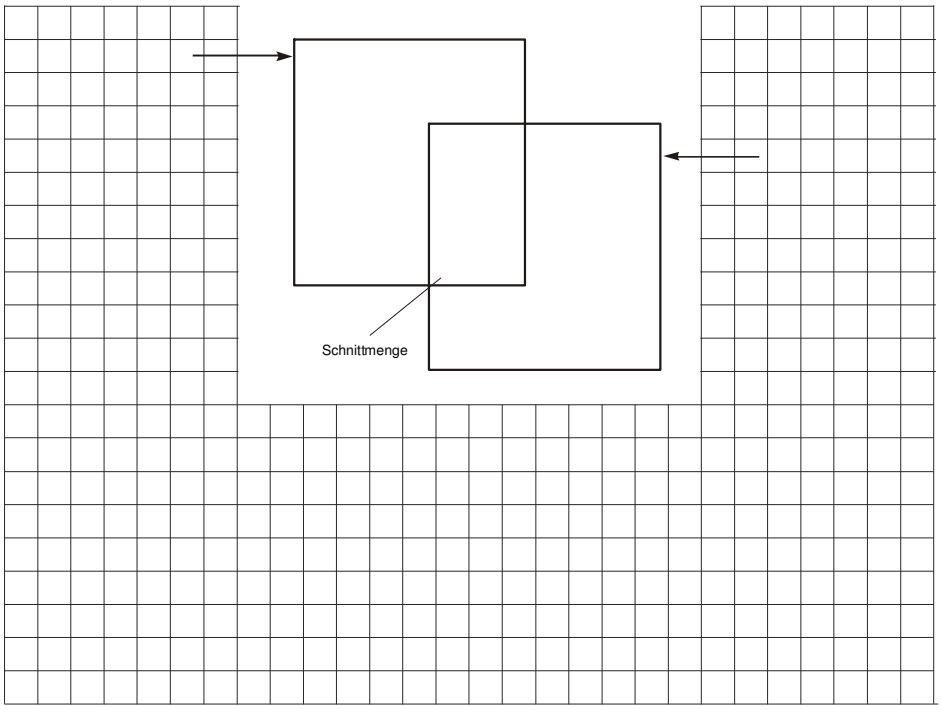

Zerlegen Sie die beiden Zahlen 120 und 216 mit T-Diagramm in Primzahlen bzw. Primfaktoren. Tragen Sie jeweils die Primfaktoren in das nachfolgende Diagramm ein und die gemeinsamen Primfaktoren in den überlappenden Bereich.

228 Teilbarkeitsdiagramm

Was wird mit einem Teilbarkeitsdiagramm dargestellt? Was ist Reflexifität?
Was ist Transitivität?

Teiler von sich selbst nennt man Reflexifität.

Transitifität ist, wenn ein Teiler auch in anderen Zahlen vorkommt.

Machen Sie das Teilbarkeitsdiagramm von der Menge (5,10, 20, 31)
(Eine Farbe pro Zahl wählen – für die Verbindungen!)

229 Teilbarkeitsdiagramm

Machen Sie das Teilbarkeitsdiagramm von der Menge (12, 32, 35, 27)
(Eine Farbe pro Zahl wählen – für die Verbindungen!)

230 Teilbarkeitsdiagramm

Machen Sie das Teilbarkeitsdiagramm von der Menge (1, 3, 5, 7, 25, 35)
(Eine Farbe pro Zahl wählen – für die Verbindungen!)

231 Quersumme und Teilbarkeit

Was ist die Quersumme einer Zahl?

Die Quersumme einer Zahl ist die Summe ihrer Ziffern.

Bei eier Grossen Zahl wird die Quersumme der Quersumme gebilder bis ein eindeutiges Resultat entsteht. Die Lösung ist der kleinste Teiler dieser Zahl.

Bestimmen Sie die Teilbarkeit der Zahl 793'749!

232 Pfosten bestimmen für eine Umzäunung (ggT)

Bei der Umzäunung einer rechteckigen Fläche mit 480m Breite und 924m Länge sollen Pfosten in regelmässigen Abständen gesetzt werden.

a) Welches ist der grösstmögliche Abstand für die Pfosten?
b) Wie viele Pfosten sind notwendig?

233 Radumfang eines Traktors (ggT,kgV)

Die Vorderräder eines Traktors haben einen Umfang von 155 cm, die Hinterräder einen solchen von 470 cm.

a) Nach wie vielen Metern Fahrt (kürzest mögliche Strecke) sind 2 Punkte – jeweils einer auf dem Vorderrad und einer auf dem Hinterrad - wieder gleichzeitig am Boden?

b) Wie viele Umdrehungen haben die kleinen Räder gemacht?

234 Baumpflanzung

Auf allen 4 Seiten eines rechteckigen Platzes von 90 m Länge und 36 m Breite sollen Bäume gepflanzt werden. Zunächst wird in jeder Ecke ein Baum gepflanzt.

a) Zeichnen Sie die Situation im Massstab 1:1000 auf.
b) Nun will man auf jeder Seite noch weitere Bäume einfügen. Dabei sollen die Baumabstände alle gleich sein. Wie ist der Abstand zu wählen, damit möglicht wenig Bäume gepflanzt werden müssen?
c) Zeichnen Sie die Lösung in den Situationsplan!

235 Steinplatten verlegen

Die Eingangshalle eines Schulhauses ist 12 m lang und 6,4 m breit. Der Boden soll mit quadratischen Steinplatten belegt werden. Wie gross dürfen die Platten höchstens sein, wenn man keine Platten zuschneiden möchte?

236 Stoffbahnen zuschneiden

Zwei Stoffbahnen sind 4,2 m und 7 m lang. Sie sind so zu zerschneiden, dass daraus möglichst grosse, gleichlange Bahnen entstehen und kein Reststück bleibt. Wie lang wird eine solche Stoffbahn?

237 Rechteckfläche mit Platten belegen

Eine Rechteckfläche von 420 mal 780 mm soll ohne Rest in möglichst grosse, gleiche Rechtecke aufgeteilt werden. Die Seiten der Teilrechtecke sollen sich wie 2:1 verhalten. Die kleinen Rechtecke liegen so, dss die längere Seite parallel zur längeren Seite des Gesamtrechtecks liegt.

a) Welche Aussenmasse hat das Teilrechteck?
b) Wie viele Teilrechtecke bringt man unter?
c) Fertigen Sie eine Zeichnung an!

238 Besimmung von ggT und kgV

Finden Sie den ggT und den kgV der folgenden zwei Zahlen:
490 und 175!

239 Zahlenspiel

Bestimmen Sie die viertkleinste natürliche Zahl, die bei der Division durch 6, 7 und 9 den Rest 4 gibt.

240 Küchenboden mit Platten auslegen

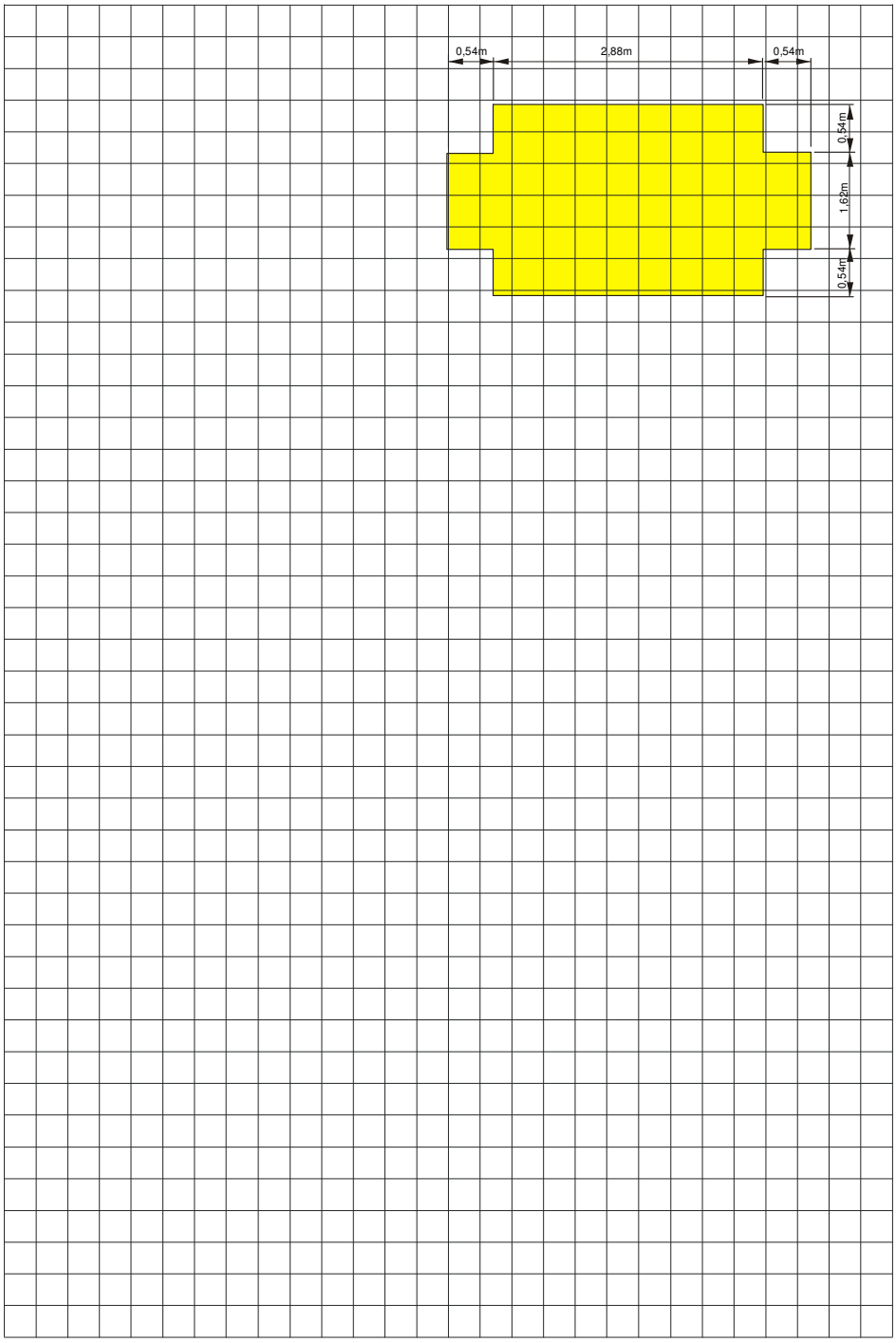

Der dargestellte Küchenboden soll mit möglichst grossen quadratischen Platten belegt werden.

a) Welche Seitenlänge hat eine Platte?
b) Wie viele Platten sind nötig?

241 Gleichgosse Gruppen bilden

In einem Lager möchte man für einen Postenlauf alle Teilnehmer in Gruppen einteilen. Bildet man 4er-, 5er- oder 8er-Gruppen, bleiben immer zwei Teilnehmer übrig. Bildet man 3er-Gruppen, so geht es genau auf. Wie viele Teilnehmer kann das Lager haben? Geben Sie zwei mögliche Lösungen an!

242 Streckenübersicht eines Busbetriebes

Ein Autobus fährt immer nach 5 Minuten wieder vom Bahnhofplatz weg. Ein anderer Autobus bedient eine längere Strecke und fährt alle 18 Minuten weg. Ein dritter Autobus benötigt für seine Strecke 20 Minuten. Alle drei fahren morgens um 7 Uhr zum ersten Mal.

a) Um welche Zeit treffen sie sich das nächste Mal auf dem Bahnhofplatz?
b) Wie oft ist jeder der drei Busse dann gefahren?

243 Stammtischtreffen im Restaurant Krone in Nidfurn

Sieben Männer sitzen am 29. Februar in der Wirtschaft Krone. Der eine von ihnen ist jeden Abend dort, der zweite nur jeden zweiten Abend, der dritte nur jeden dritten Abend, …, der siebente nur jeden siebenten Abend. An welchem Datum sitzen alle Männer das nächste Mal in Nidfurn in der Wirtschaft Krone zusammen?

244 Periodische Dezimalzahlen

Führen Sie die Division aus. Was stellen Sie fest?

	Jede Bruchzahl lässt sich als endliche oder periodische Dezimalzahl schreiben.
$\frac{3}{40} = 3:40 =$	Dezimalzahlen, die nach dem Komma nur endlich viele Stellen haben, nennen wir **endliche Dezimalzahlen**. $\frac{3}{8} = 0{,}375$
$\frac{5}{12} = 5:12 =$	Dezimalzahlen, die nach dem Komma nur unendlich viele Stellen haben, dazu aber eine Ziffernfolge, die sich immer wiederholt, nennen wir **unendliche Dezimalzahlen**. $\frac{5}{12} = 0{,}41666... = 0{,}41\overline{6}$ (die periodische Zahl wird überstrichen)

245 Periodische Dezimalzahlen

F392 Welche Brüche lassen sich als endliche, welche als periodische Dezimalzahlen schreiben? Jede Rechnung ist auszuführen und die endlichkeit bzw. die unendlichkeit zu beweisen!

$$\frac{1}{20};\ \frac{7}{40};\ \frac{5}{6};\ \frac{3}{8};\ \frac{5}{21};\ \frac{8}{3};\ \frac{7}{80}$$

246 Periodenlänge

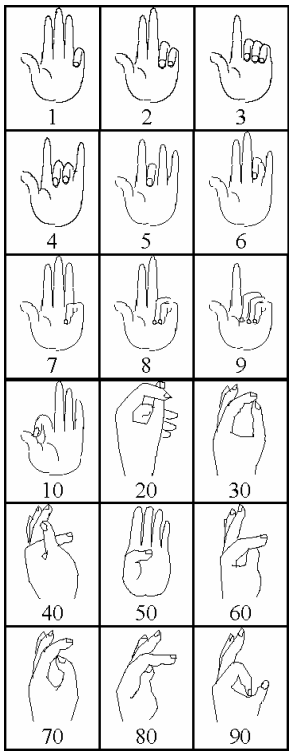

Wie lange kann die Periodenlänge höchstens sein?

Die genaue Länge der Periode von 1/P (falls die Primzahl weder 2 noch 5 ist) entspricht der natürlichen Zahl n, bei der P das erste Mal in der Primfaktorzerlegung vorkommt.

Primfaktorzerlegung

$10^6 - 1 = 999'999 =$
$3 \cdot 3 \cdot 3 \cdot 7 \cdot 11 \cdot 13 \cdot 37$

$\frac{1}{7} = 0{,}142857\ 142857\ 14..$

$\frac{1}{13} = 0{,}076923\ 076923076...$

Geschichte
Dezimale Zahlensysteme ohne Stellenwertsystem und ohne Darstellung der Null lagen im Altertum unter anderem den Zahlschriften der Ägypter, Griechen und Römer zugrunde.
Es handelte sich dabei um additive Zahlschriften, mit denen beim Rechnen Zahlen zwar als Gedächtnisstütze niedergeschrieben, aber arithmetische Operationen im wesentlichen nicht schriftlich durchgeführt werden konnten: diese waren vielmehr im Kopf oder mit anderen Hilfsmitteln wie den Rechensteinen (griech. psephoi, lat. calculi, im Spätmittelalter auch Rechenpfennige oder franz. jetons genannt) auf dem Rechenbrett (Abacus) und möglicherweise mit den Fingerzahlen zu leisten.

247 Gebräuchliche Bruch und deren Dezimalzahlen

Vervollständigen Sie die nachfolgende Tabelle:

Bruch	Dezimalbruch	Bruch	Dezimalbruch	Bruch	Dezimalbruch
$\frac{1}{2}$	0,5	$\frac{1}{16}$	0,0625	$\frac{1}{125}$	0,008
$\frac{1}{3}$	$0,\overline{3}$	$\frac{1}{17}$		$\frac{1}{250}$	0,004
$\frac{1}{4}$	0,25	$\frac{1}{18}$	$0,0\overline{5}$	$\frac{1}{500}$	0,002
$\frac{1}{5}$	0,2	$\frac{1}{19}$		$\frac{1}{1000}$	0,001
$\frac{1}{6}$	$0,1\overline{6}$	$\frac{1}{20}$	0,05		
$\frac{1}{7}$	$0,\overline{142857}$	$\frac{1}{21}$	$0,0\overline{476190}$		
$\frac{1}{8}$	0,125	$\frac{1}{24}$	$0,041\overline{6}$		
$\frac{1}{9}$	$0,\overline{1}$	$\frac{1}{25}$	0,04		
$\frac{1}{10}$	0,1	$\frac{1}{30}$	$0,0\overline{3}$		
$\frac{1}{11}$	$0,\overline{09}$	$\frac{1}{40}$	0,025		
$\frac{1}{12}$	$0,8\overline{3}$	$\frac{1}{50}$	0,02		
$\frac{1}{13}$	$0,0\overline{769230}$	$\frac{1}{75}$	$0,01\overline{3}$		
$\frac{1}{14}$	$0,0\overline{714285}$	$\frac{1}{81}$	$0,0\overline{12345679}$		
$\frac{1}{15}$	$0,0\overline{6}$	$\frac{1}{100}$	0,01		

248 Brüche in Dezimalzahlen umformen

Formen Sie die gegeben Brüche durch Kürzen und Erweitern in eine Dezimalzahl um.

$\frac{28}{40} =$

Ein Bruch lässt sich in eine Dezimalzahl umformen:

Durch Erweitern oder Kürzen des Bruches auf denNenner 10, 100, 1000 usw.

$$\frac{7}{20} = \frac{35}{100} = 0{,}35$$

$\frac{51}{85} =$

Ein Bruch lässt sich in eine Dezimalzahl umformen:

Durch Dividieren:

$$\frac{2}{3} = 2:3 = 0{,}666.. = 0{,}\overline{6}$$

$\frac{55}{125} =$

249 Brüche in Dezimalzahlen umformen

Formen Sie die gegeben Brücke durch Kürzen und Erweitern in eine Dezimalzahl um.

$$\frac{1}{16} =$$

$$\frac{2}{625} =$$

$$\frac{1}{80} =$$

250 Masszahlen in Dezimalzahlen umformen

F410a
F410b
F410d

Formen Sie in die grössten vorkommenden Einheiten um. Schreiben Sie die Masszahlen als Dezimalzahl.

$4h\,15\,\text{min} =$

$5d\,12h =$

$8d\,18h =$

251 Masszahlen in Dezimalzahlen umformen

F412a
F412b
F412d

Formen Sie in die grössten vorkommenden Einheiten um. Schreiben Sie die Masszahlen als Dezimalzahl.

$\frac{19}{24} cm =$

$\frac{21}{48} kg =$

$\frac{3}{14} t =$

252 Brüche in Dezimalzahlen umformen

Welches ist die letzt Ziffer, wenn man die Dezimalzahl von 1/7 auf 1000 Stellen rundet?

F413

$$\frac{1}{7} =$$

253 Masszahl in Dezimalzahl umformen

Schreiben Sie die Masszahl als Dezimalzahl.

F411d

$$13\frac{4}{11}\,ha =$$

254 Dezimalzahlen in Bruchzahlen umformen

Formen Sie die gegeben Dezimalzahlen in Bruchzahlen um.

F415a
F415b
F415d

$0{,}3 =$

$0{,}5 =$

$0{,}75 =$

Endliche Dezimalzahlen
Die Dezimalzahl wird als Bruch mit Nenner 10, 100, 1000 usw. geschrieben und nach möglichkeit gekürzt.

$$0{,}48 = \frac{48}{100} = \frac{12}{125}$$

Periodische Dezimalzahl
Man multipliziert die Dezimalzahl mit einer passenden Zahl (10, 100, 1000, …) sodass eine zweite mit gleicher Periode entsteht und subtrahiert davon die ursprüngliche Dezimalzahl. Nachher formt man in einen Bruch um.

$$0,\overline{63} = 0{,}6363..$$

100fach	=	$63,\overline{63}$
-1fach	=	$00,\overline{63}$
99fach	=	$63{,}00$
1fach	=	$\frac{63}{99} = \frac{7}{11}$

255 Dezimalzahlen in Bruchzahlen umformen

Formen Sie die gegeben Dezimalzahlen in Bruchzahlen um.

F416a
F416c
F416e

$0{,}006 =$

$0{,}1125 =$

$0{,}904 =$

256 Dezimalzahlen in Bruchzahlen umformen

Das Jahr hat durchschnittlich $365{,}2422$ Tage. Wie viele Tage, Stunden und Minuten sind das?

257 Dezimalzahlen in Bruchzahlen umformen

F419c Formen Sie die nachfolgende Dezimalzahl in einen Bruch um! Kontrollieren Sie das Ergebnis mit einer Division.

$0,\overline{6534} =$

258 Dezimalzahlen in Bruchzahlen umformen

F420a Formen Sie die nachfolgende Dezimalzahl in einen Bruch um! Kontrollieren Sie das Ergebnis mit einer Division.

$0{,}1\overline{6} =$

259 Dezimalzahlen in Bruchzahlen umformen

F421c Formen Sie die nachfolgende Dezimalzahl in einen Bruch um! Kontrollieren Sie das Ergebnis mit einer Division.

$0{,}541\overline{6} =$

260 Dezimalzahlen in kleinere Einheiten umwandeln

Formen Sie die nachfolgende Dezimalzahl in kleinere Einheiten um.

F423c

Beispiel: $5{,}3754\,km = 5\,km \quad 375\,m \quad 4\,dm$

$0{,}4926\,m^2 =$

261 Dezimalzahlen in kleinere Einheiten umwandeln

Formen Sie die nachfolgende Dezimalzahl in kleinere Einheiten um.

F424a

$5{,}63\,hl =$

262 Differen zwischen zwei Zahlen

Berechnen Sie die Differenz zwischen den zwei nachfolgenden Zahlen!

F426a

$0{,}7$ und $\frac{3}{5}$

263 Differen zwischen zwei Zahlen

Berechnen Sie die Differenz zwischen den zwei nachfolgenden Zahlen!

F427a

$0{,}\overline{7}$ und $\frac{13}{60}$

264 Differen zwischen zwei Zahlen

Berechnen Sie die Differenz zwischen den zwei nachfolgenden Zahlen!

F427b

$0,\overline{135}$ und $\frac{5}{38}$

265 Dezimalzahl als gekürzte Bruchzahl

Schreiben Sie die unten aufgeführte Dezimalzahl als gekürzte Bruchzahl.

F432a

$0,056 =$

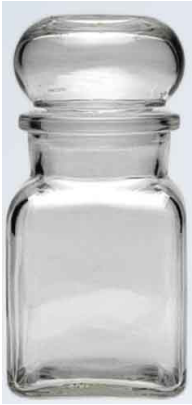

266 Textaufgabe zu Bruch und Dezimalzahl

F437 Ein Glasgefäss mit einem Stöpsel kostet 15.30 Fr. Das Gefäss ist 11.50 Fr. teurer als der Stöpsel. Wie viel kostet das Gefäss und wie viel der Stöpsel?

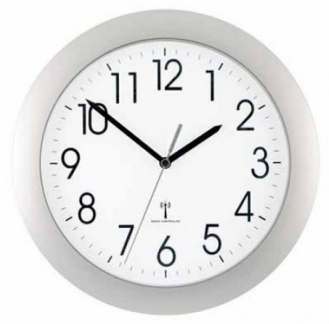

267 Textaufgabe zu Bruch und Dezimalzahl

F443 Eine Wanduhr geht täglich $20/3$ Sekunden vor. Wie viel Tage dauert es, bis sie eine volle Stunde vorgehr?

268 Textaufgabe zu Bruch und Dezimalzahl

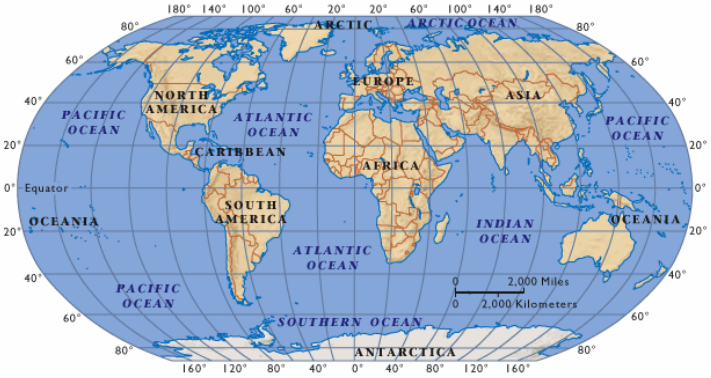

F445 Die Erde hat eine Oberfläche von rund 510 Mio. km^2. Davon sind drei Zehntel Landfläche. Der Kontinent Afrika umfasst einen fünftel der gesamten Landmasse. Berechnen Sie mit diesen Angaben die Grösse Afrikas.

269 Textaufgabe zu Bruch und Dezimalzahl

F455 Ein Scheich bestimmte vor seinem Tode, dass der älteste Sohn die Hälfte, der zweite einen Drittel und der jüngste einen Neuntel aller Kamele erhalten soll. Als er starb, hinterliess er 17 Kamele. Da sich die Söhne nicht einigen konnten, liefen sie zum Richter. Dieser meinte: „Ich will euch ein Kamel leihen“ Jeder der Söhne nahm nun seinen Teil, das Kamel des Richters blieb übrig. Erklären Sie diesen Sachverhalt.

270 Textaufgabe zu Bruch und Dezimalzahl

F453 Das Herz eines gesunden Menschen schlägt in der Minute etwa 60 bis 70 Mal und pumpt jedes Mal etwa $0{,}075$ Liter Blut. Während eines sportlichen Wettlaufs schlägt das Herz rund doppelt so schnell und pumpt mit jedem Schlag etwa dreimal soviel Blut als sonst. Stellen Sie eine Berechnung an für einen $100\,m$ und einen Maraton Läufer an. Wieviel Blut wird in beiden Wettkämpfen verschoben?

Marathon

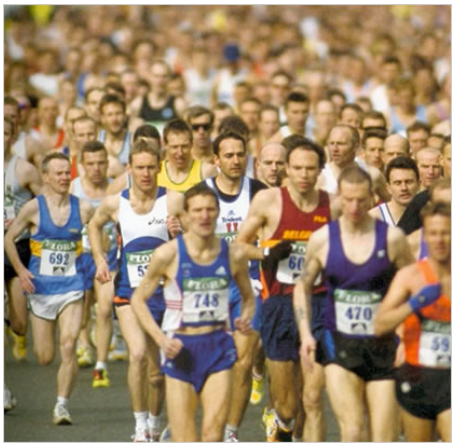

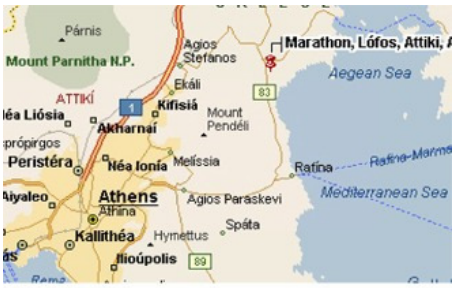

Die Marathon-Distanz 42,195 km wird in der Zeit von 2:03:38 mit neuem WR in Berlin 2011. Der erste Marathon wurde übrigens erstmals 1908 an den Spielen in London gelaufen.

100m-Lauf

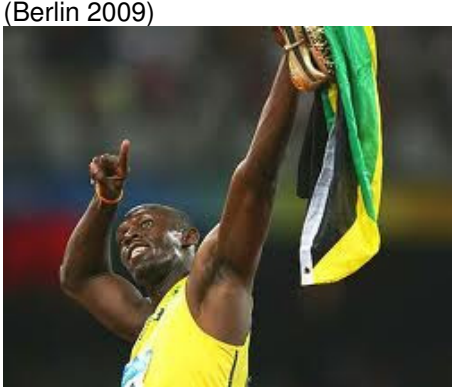

Usain Bolt 100m Weltrekord 9,58sec (Berlin 2009)

271 Addition von Brüchen

Addieren Sie die nachfolgenden Brüche und lesen Sie die nebenstehenden Regel.

$$\frac{4}{7}+\frac{2}{7}=$$

Gleichnamige Brüche werden addiert, indem man die Zähler addiert und den gemeinsamen Nenner beibehält.

$$\frac{2}{5}+\frac{1}{3}=$$

Ungleichnamige Brüche müssen zuerst gleichnamig gemacht werden.

$$2\frac{5}{6}+5\frac{4}{9}=$$

Gemischte Zahlen müssen beim Addieren nicht unbedingt in Brüche verwandelt werden.

Bei der Addition von Brüchen gilt:

- Die Summe zweier echter Bruchzahlen ist eine Bruchzahl
- Das Assoziativgesetz

$$\left(\frac{2}{3}+\frac{1}{4}\right)+\frac{5}{6}=\frac{2}{3}+\left(\frac{1}{4}+\frac{5}{6}\right)$$

- Das neutrale Element ist 0

$$\frac{2}{7}+0=\frac{2}{7}$$

- Das Kommutativgesetz

$$\frac{2}{7}+\frac{4}{7}=\frac{4}{7}+\frac{2}{7}$$

272 Subtraktion von Brüchen

Subtrahieren Sie nachfolgende Brüche.

$$\frac{3y}{xz} - \frac{5}{2z} =$$

Gleichnamige Brüche werden subtrahiert indem man den Zähler des Subtrahenden vom Zähler des Minuenden subtrahiert und den gemeinsamen Nenner beibehält.

$$\frac{7}{12} - \frac{3}{12} = \frac{4}{12}$$

$$\frac{a}{c} - \frac{b}{c} = \frac{a-b}{c}$$

Ungleichnamige Brüche müssen zuerst gleichnamig gemacht werden

273 Merkzahlen: Quadratzahlen, Bruch, Dezimalbruch und Prozentwert

Vervollständigen Sie die nachfolgende Tabelle:

1^2	$19^2 =$
11^2	$15^2 =$
$16^2 =$	$16^2 =$
$1{,}8^2 =$	$1{,}2^2 =$
$20^2 =$	$21^2 =$
$= 324$	$15^2 =$
$= 361$	$0{,}2^2 =$
$0{,}8^2 =$	$0{,}5^2 =$
$1{,}7^2 =$	$1{,}7^2 =$
$\frac{1}{8} =$	$\frac{1}{25} =$
$\frac{1}{9} =$	$\frac{1}{9} =$
$= 0,\overline{2}$	$0{,}13^2 =$
$= 0{,}04$	$13^2 =$
$1{,}4^2 =$	$1{,}3^2 =$

274 Übersetzung beim Fahrrad

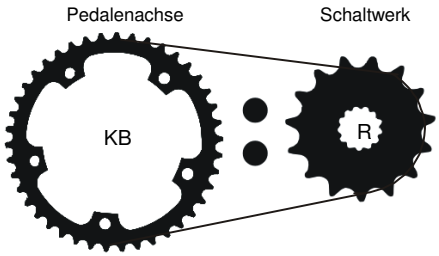

F428 Gegeben ist ein Velo mit Doppelschaltung und einem Rad mit einem Hinterraddurchmesser von $67\,cm$. Es ist die richtige Reihenfolge der Gänge bzw. der Übersetzungen zu bestimmen beim durchalten der Gänge vom kleinsten zum grössten Gang! Stellen Sie die Übersetzungsverhältnisse $ü$ zuerst in einer Tabelle dar. Versuchen Sie dann eine aussagekräftige Grafik zu zeichnen. Berechnen Sie bei jedem Gang die mögliche zurückgelegte Entfaltung (Strecke s) und die Geschwindigkeit v.

$$ü = \frac{Kettenblatt}{Ritzel} = \frac{KB}{R}$$

KB	Kettenblatt
R	Ritzel
$ü$	Übersetzung
s	Strecke
v	Geschwindigkeit

$$U = d \cdot \pi$$
$$s = U \cdot ü$$

Berechnen Sie die Geschwindigkeit bei 60 Tritten bzw. Umdrehungen pro min. oder 1 Umdrehung pro Sekunde.

$$v = \frac{s}{t}$$

Grafische Darstellung
(Entfaltung pro Gang)

Tabelle Übersetzungsverhältnis

KB	R	$ü$	s $[m]$	v $[km/h]$
48	12	4,00	7,37	26,5
	14	3,43	7,22	26,0
	16			
	18			
	21			
	24			
	28			
	32			
36	12			
	14			
	16			
	18			
	21			
	24			
	28			
	32			
26	12			
	14			
	16			
	18			
	21			
	24	1,08	2,10	7,58
	28			
	32	0,81	1,71	6,16

275 Kapazität von Kaffeemaschinen

F440 In einer Kantine stehen drei Kaffeeautomaten. Der Automat A kann 60 Tassen in 42 Minuten ausgeben, der Automat B 75 Tassen in 55 min und der Automat C 100 Tassen in 70 min. Welcher Automat ist der schnellste, welcher der langsamste?

276 Tageseinnahmen im CD-Shop

F442 Ein CD-Shop hat Tageseinnahmen von 15'000 Fr. Davon entfallen auf die Warenkosten 2/3, auf die Miete und Heizung 1/15 und auf Löhne 1/5. Berechnen Sie die einzelnen Beträge. Geben Sie den Gewinn auch mit einem Bruch an.

277 Gleichung mit Brüchen

F454 Der Nenner eines Bruches ist um 4 grösser als der Zähler. Wenn ich zum Zähler 7 und zum Nenner 5 dazuzähle, erhalte ich 5/6.

278 Gleichung mit Brüchen

F450 Der fünfte und der siebente Teil einer Zahl geben zusammen 24. Wie heisst die Zahl?